1.

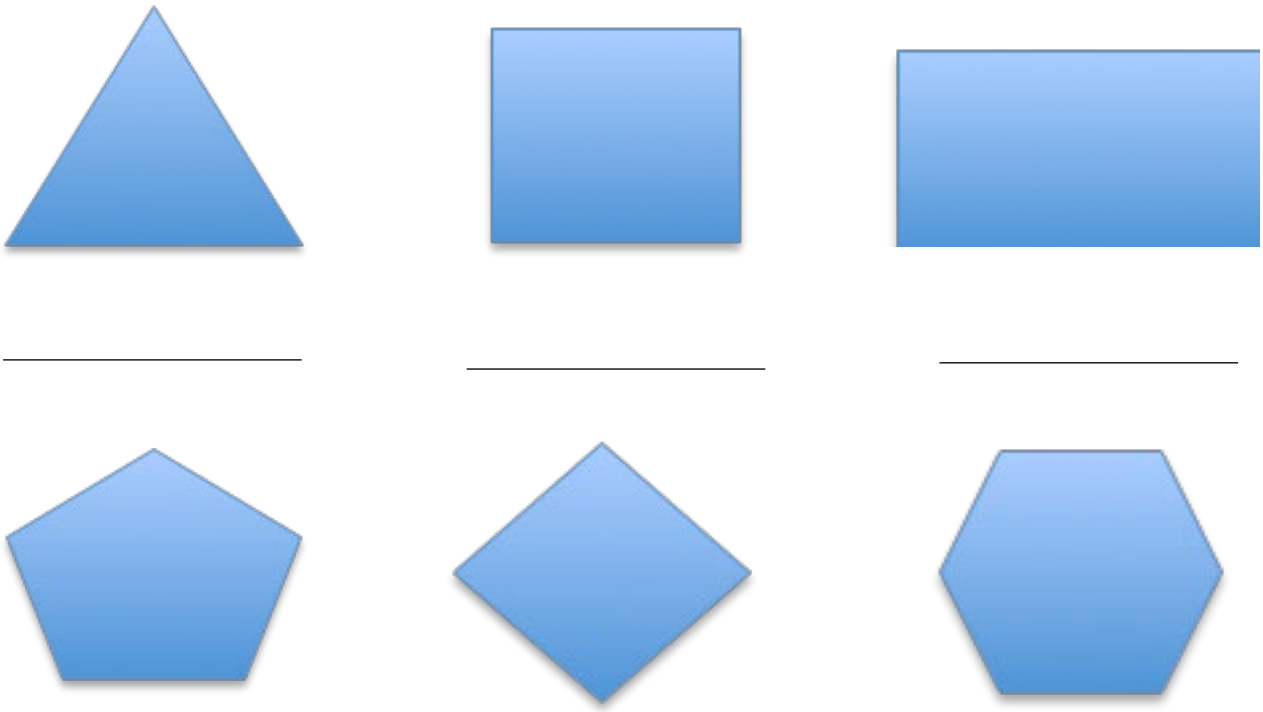

Clasifica los polígonos siguientes.

_____ _____ _____

_____ _____ _____

2.

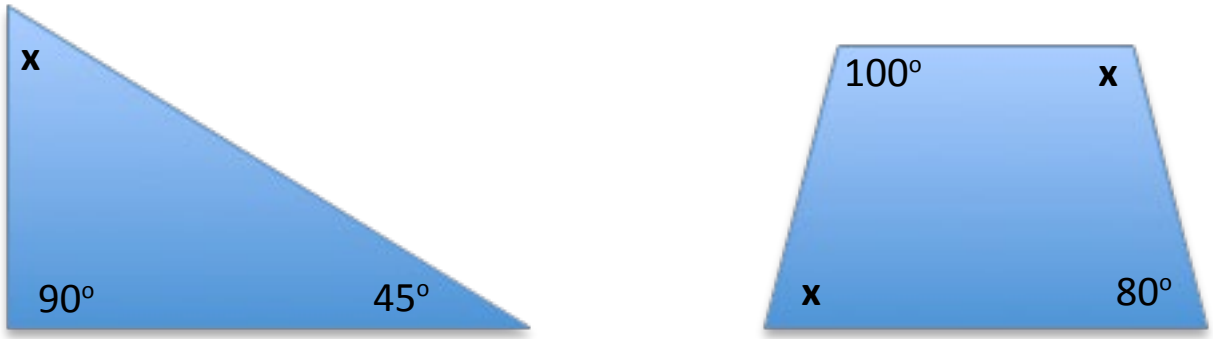

Determina la medida de los ángulos internos desconocidos en los polígonos.

3. **Completa** el siguiente cuadro.

	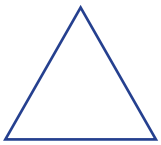	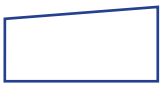	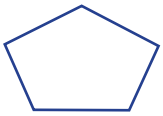	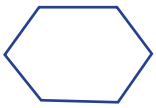	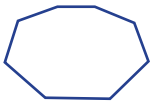	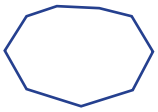
Número de lados						
Número de ángulos						
Número de vértices						
Se llama						

4. **Clasifica** los polígonos inscritos o circunscritos a la circunferencia.

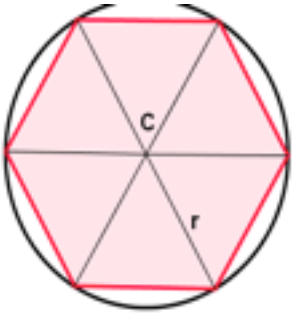

_____

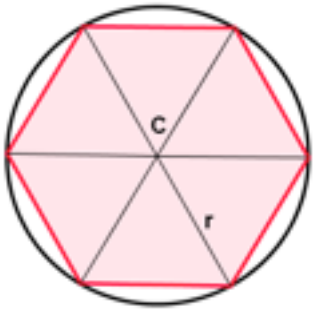

_____

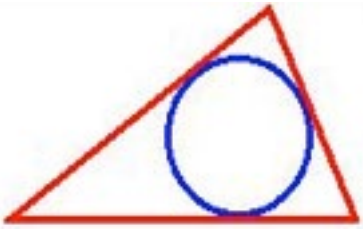

_____

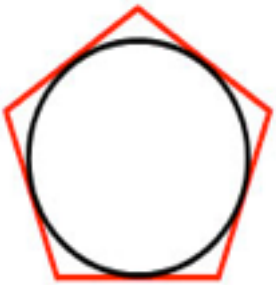

_____